Escola: _____

Nome: _____ **N.º:** ___ **Ano:** __ **Turma:** __

Vou construir figuras planas com o TANGRAM

1. Observa as sete peças do TANGRAM e separa-as em dois montes: um, com as que são **triângulos** e o outro com as que **não** são **triângulos**.

2. Desenha, aqui, as peças diferentes, contornando-as.

São **triângulos**	**Não** são **triângulos**

3. Completa:

As peças do **TANGRAM** que não são triângulos são _____

e chamam-se:

paralelogramo ; _____

www.hypatiamat.com

4. Com os dois triângulos pequenos do TANGRAM, constrói:

a) o **triângulo médio** do TANGRAM.

b) o **quadrado** do TANGRAM.

c) o **paralelogramo** do TANGRAM

hypatiamat www.hypatiamat.com

5. Com os dois **triângulos grandes** do **TANGRAM**:

a) Constrói um **triângulo** e, em seguida, desenha-o contornando o que construíste.

b) Constrói um **quadrado** e, em seguida, desenha-o contornando o que construíste.

hypatiamat www.hypatiamat.com

c)

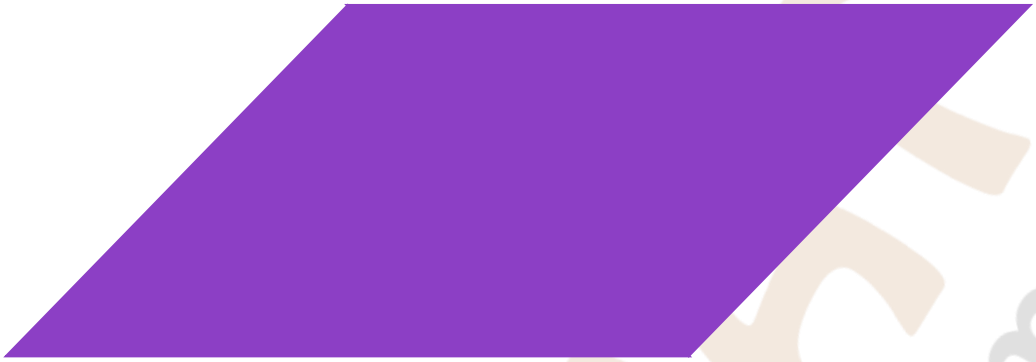

Constrói o **quadrilátero** seguinte:

Este quadrilátero chama-se **paralelogramo**.

www.hypatiamat.com

6.

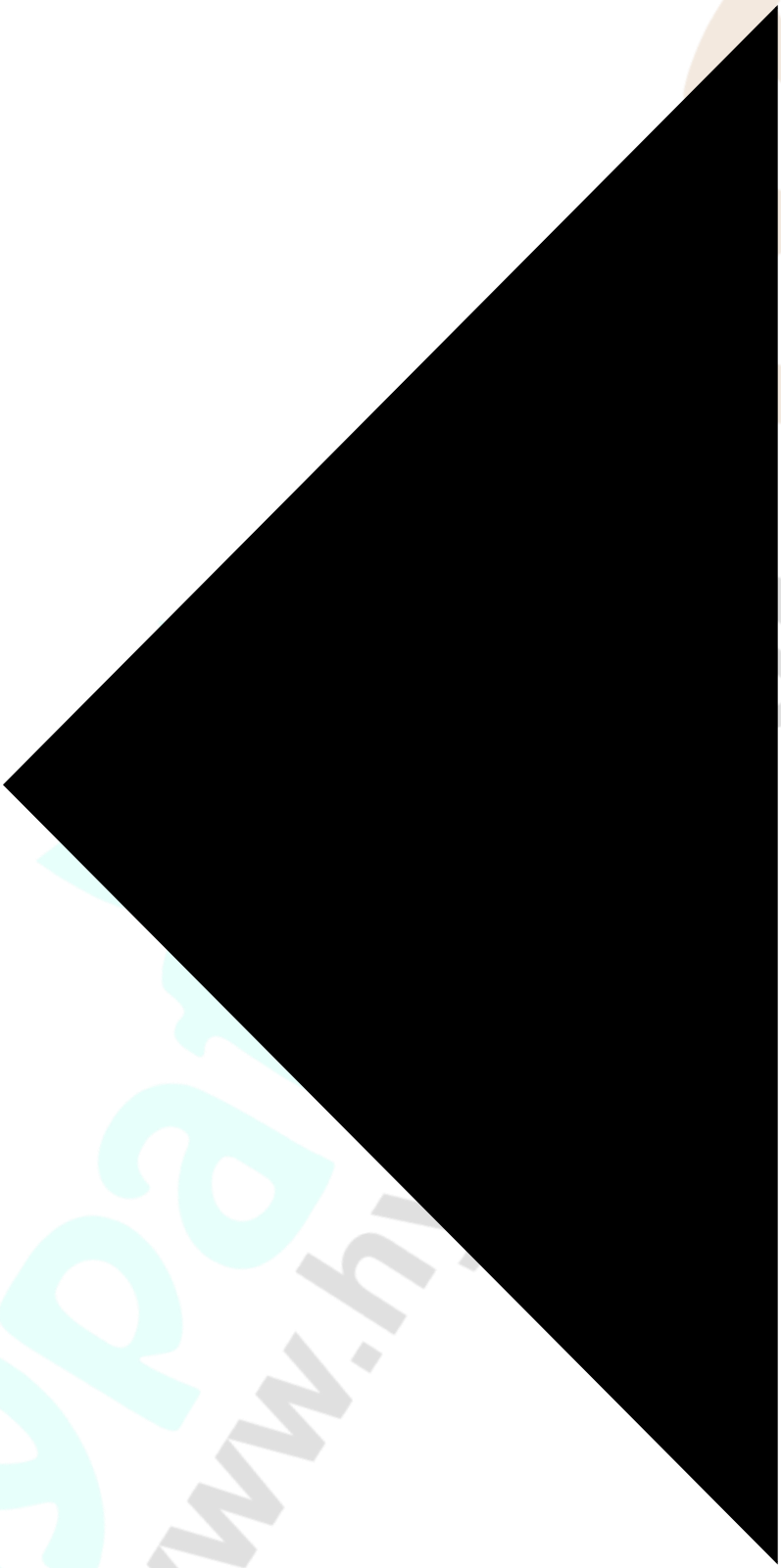

Utiliza todas as peças do **TANGRAM** para construíres a seguinte figura:

Completa:

A figura que construí é um _____.

7.

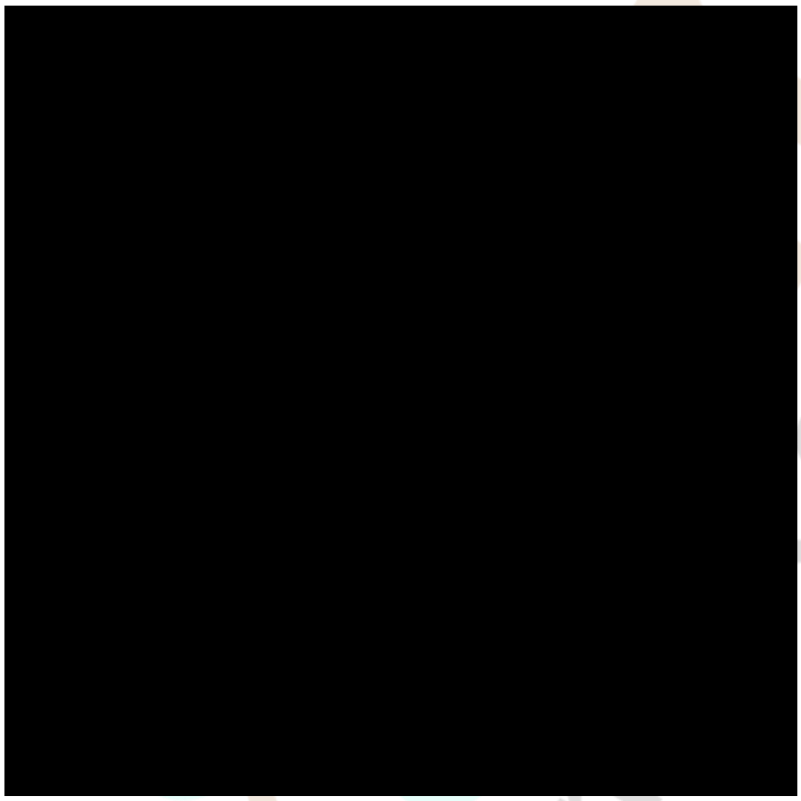

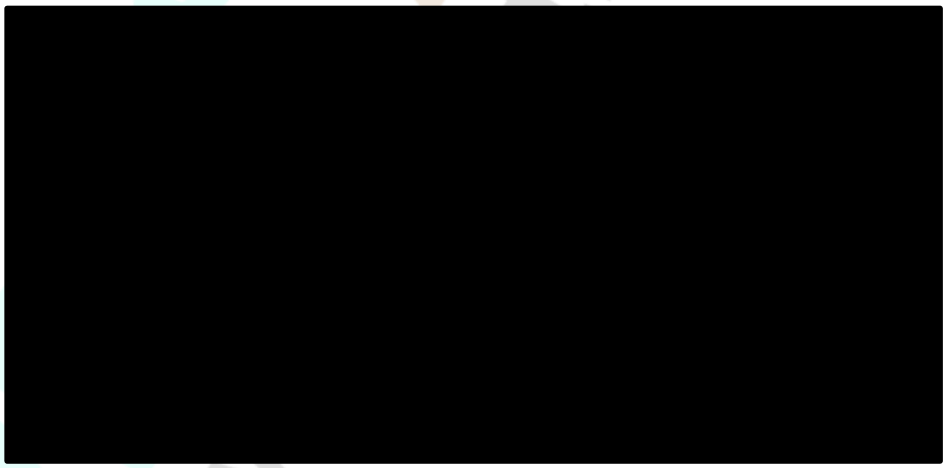

Utiliza TODAS as peças do **TANGRAM** para construíres as figuras e completa as frases:

As figuras que construí são _____.

Chamam-se _____.

A 1.ª figura chama-se _____.

8.

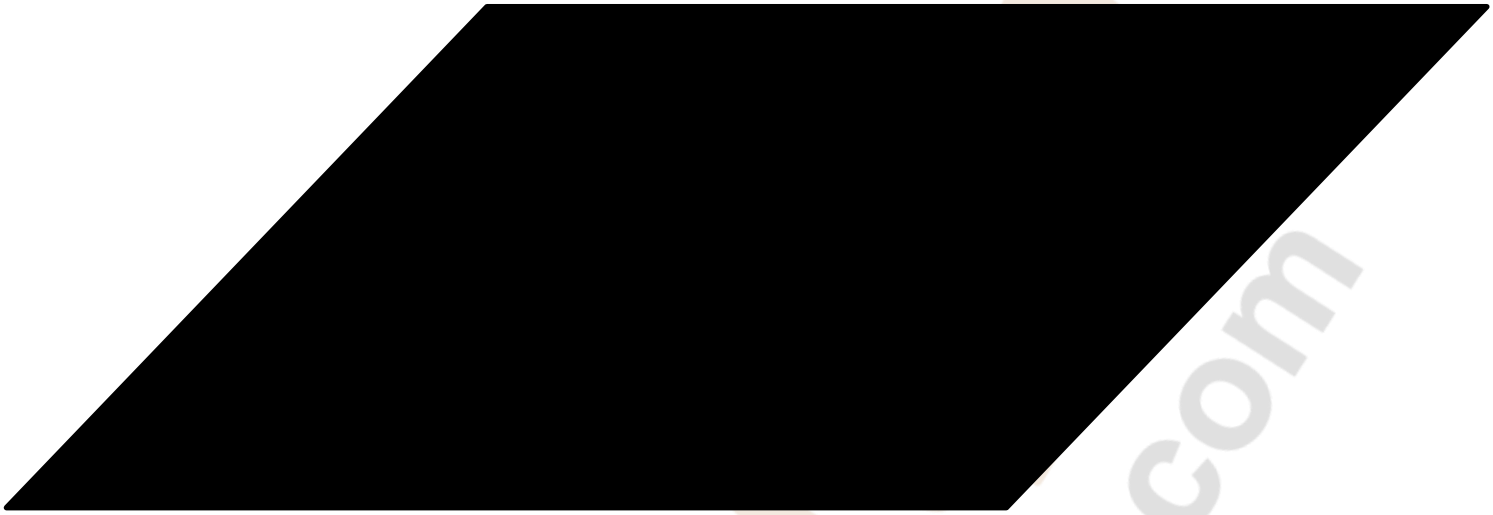

Utiliza TODAS as peças do **TANGRAM** para construíres a figura:

A figura que construí é um _____.

Chama-se ***paralelogramo***.

hypatiamat
www.hypatiamat.com

9.

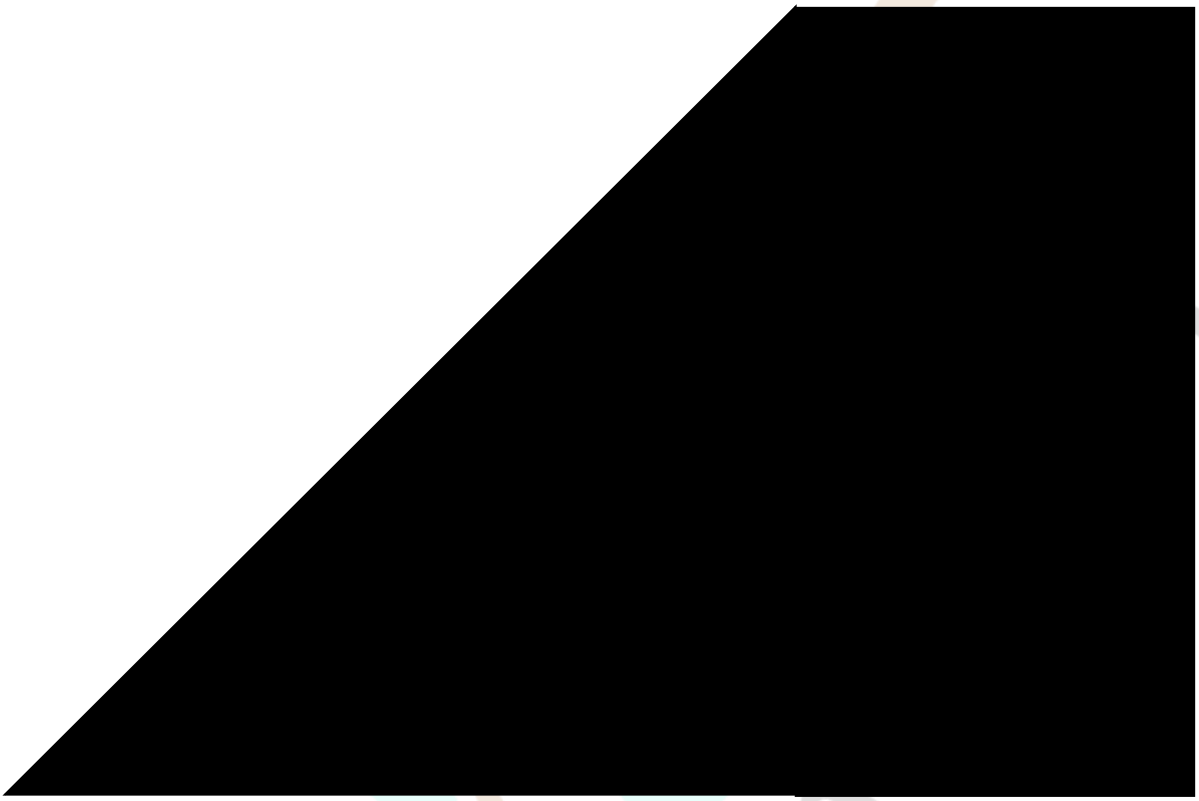

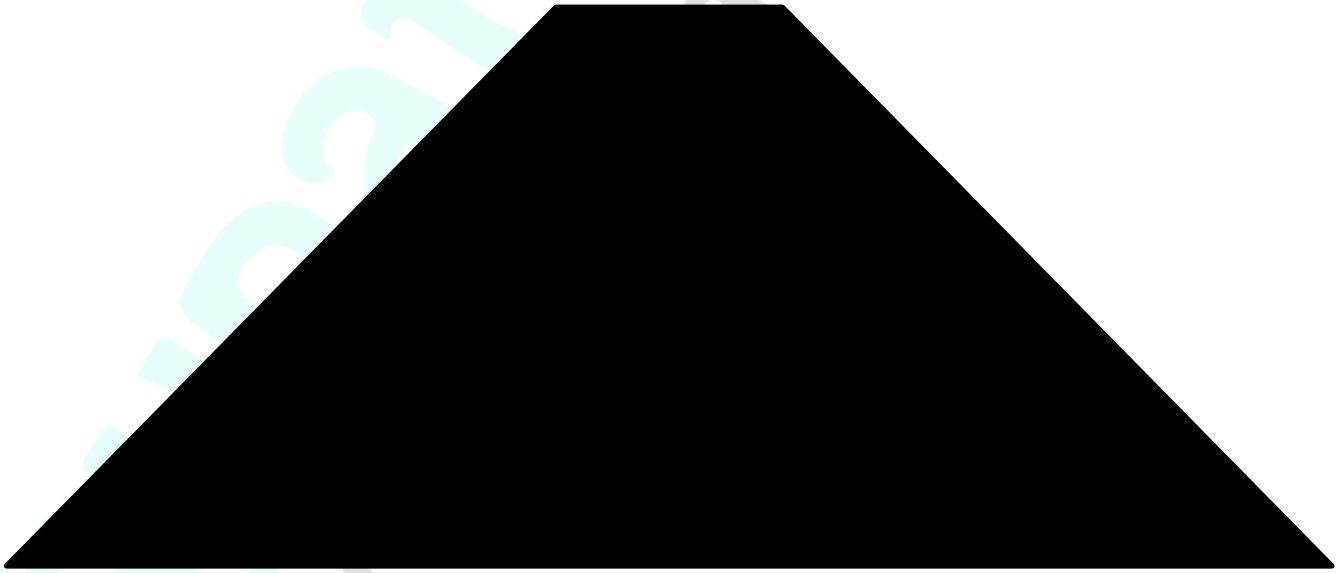

Utiliza TODAS as peças do **TANGRAM** para construíres as figuras e completa a frase:

10.

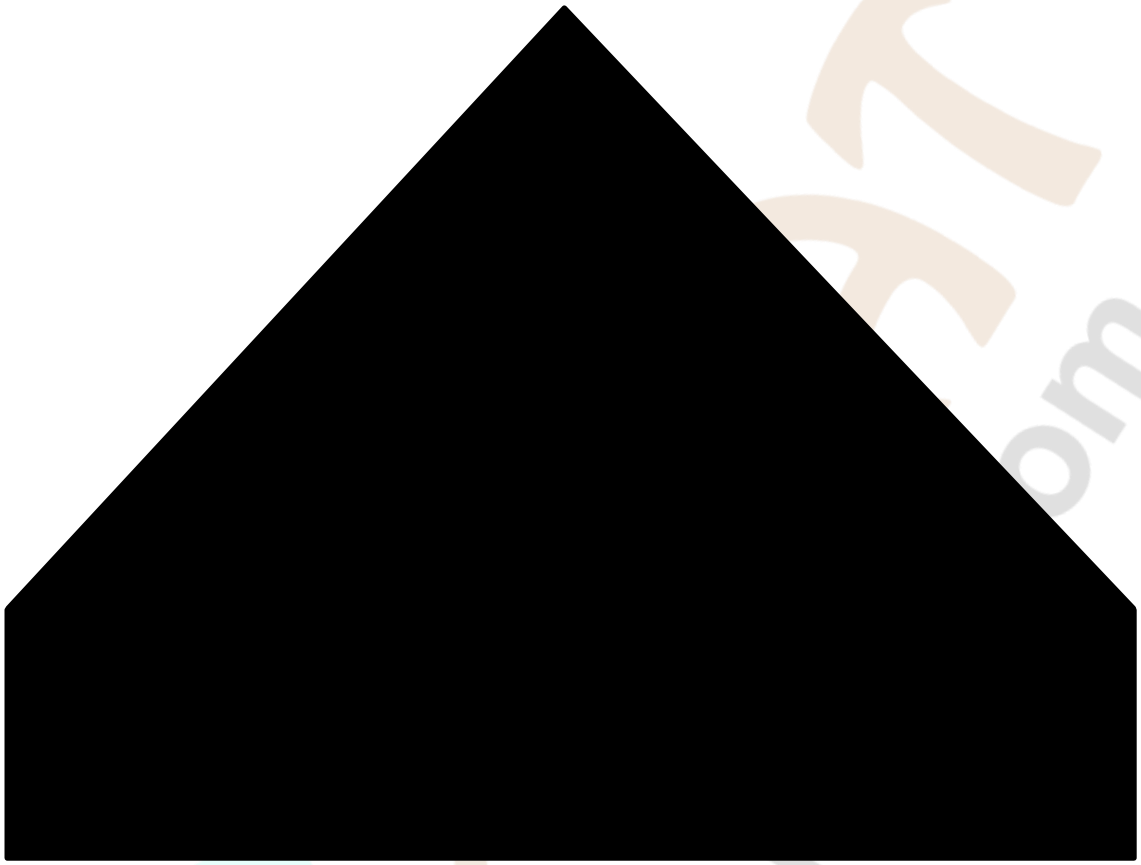

Utiliza TODAS as peças do **TANGRAM** para construíres a seguinte figura:

Completa:

A casinha que construí é um _____.

11.

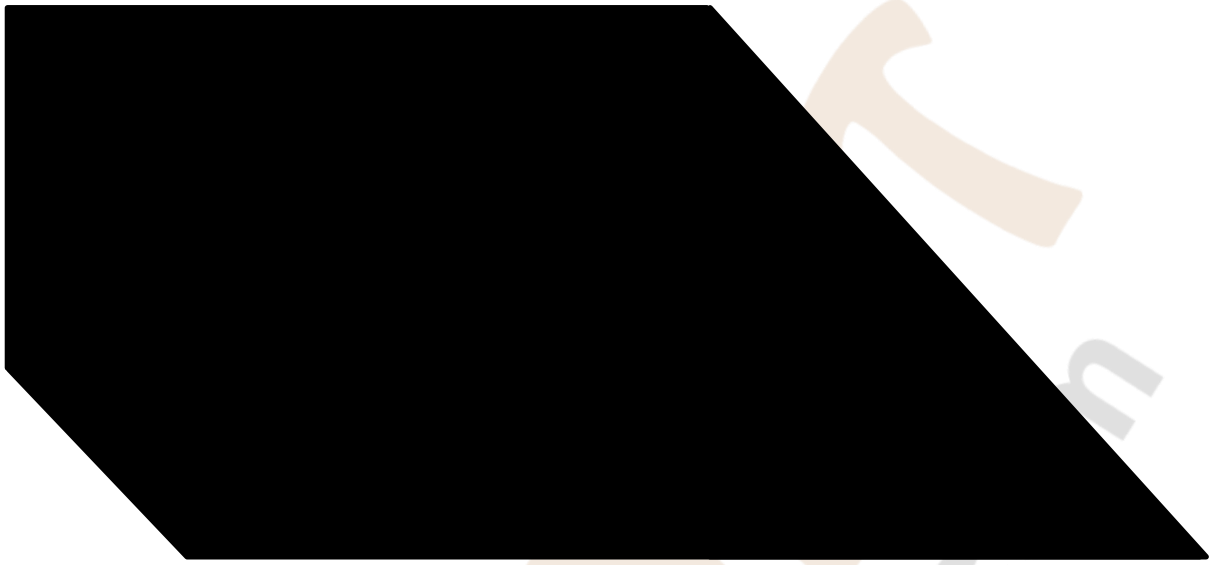

Utiliza TODAS as peças do **TANGRAM** para construíres a seguinte figura:

Completa:

Esta figura também é um _____.

www.hypatiamat.com

12.

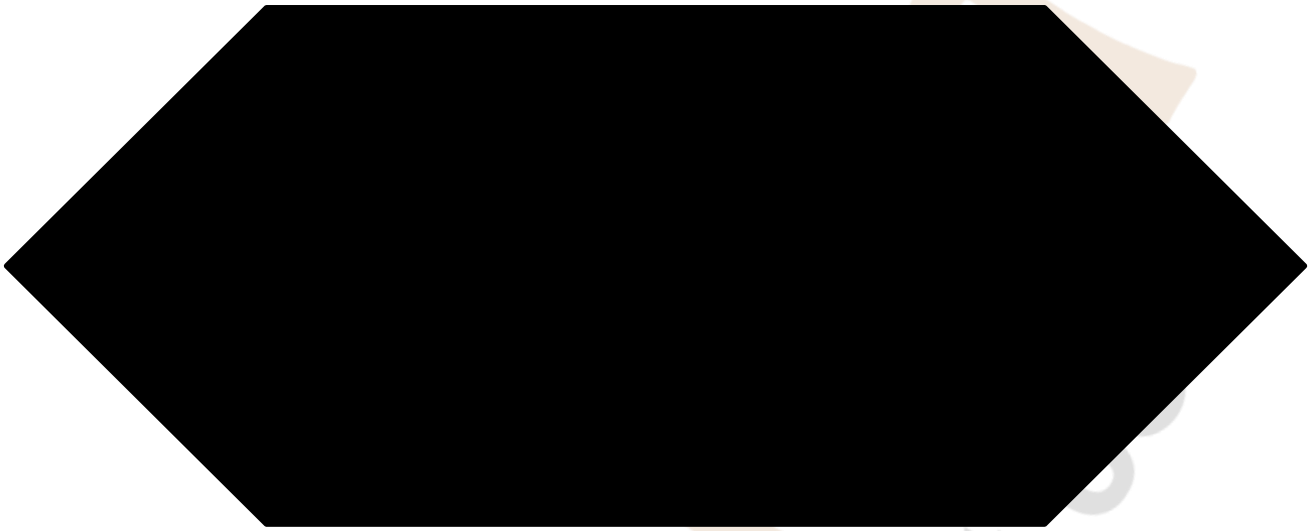

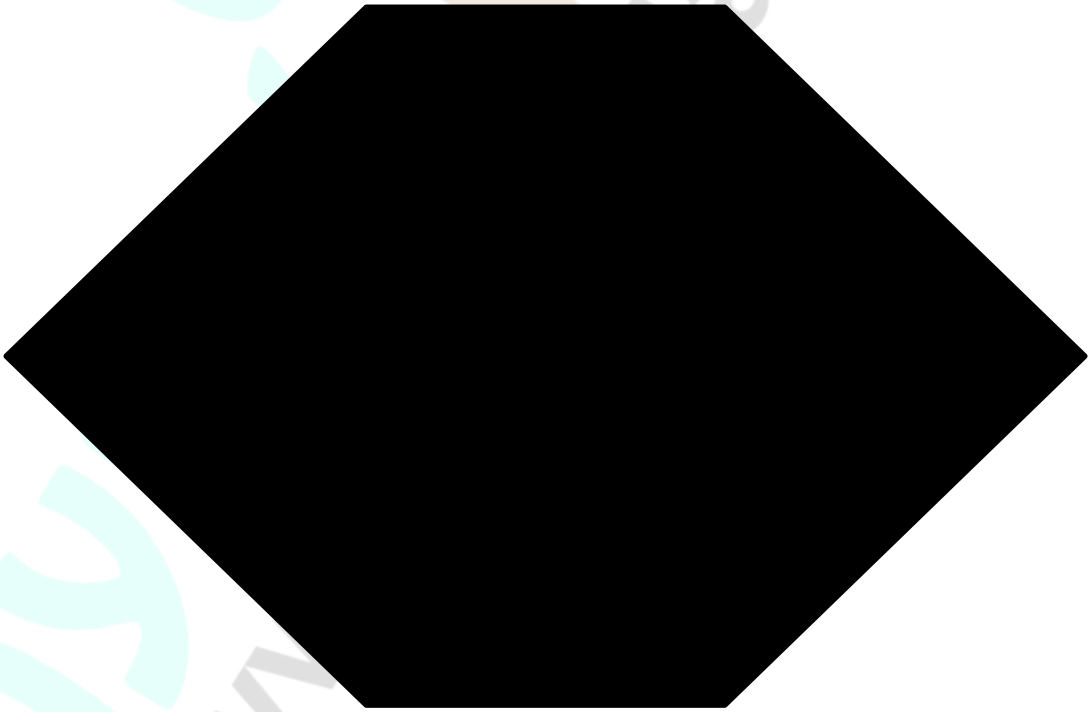

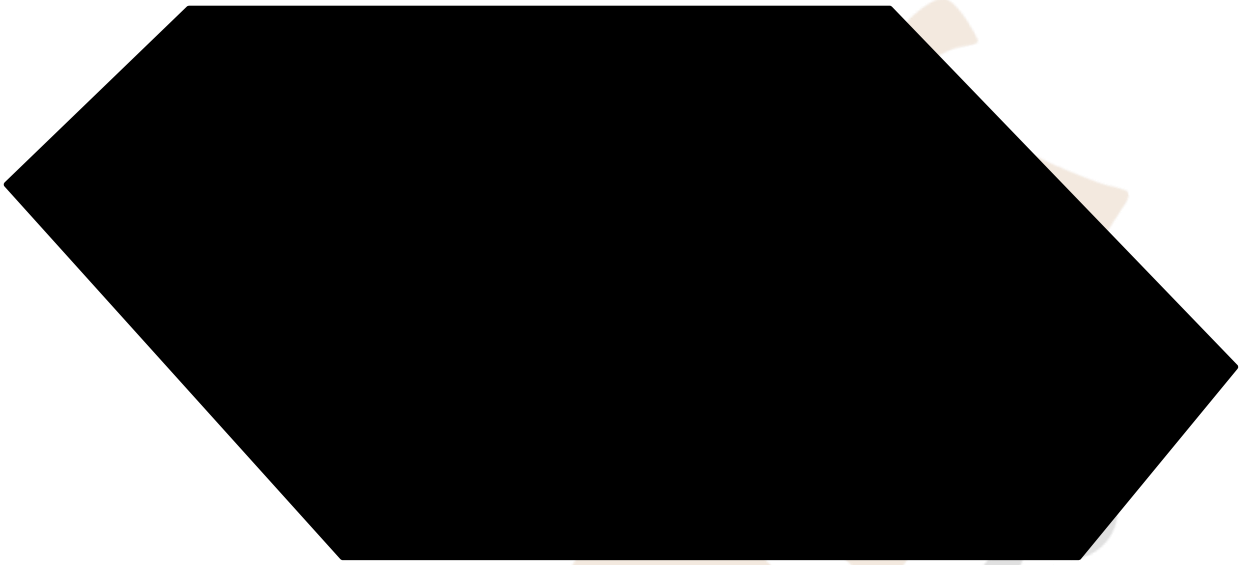

Utiliza TODAS as peças do **TANGRAM** para construíres as seguintes figuras:

Completa:

As figuras que construí são _____.

hypatiamat
www.hypatiamat.com